オセロ小学生グランプリ
直前練習会

日本オセロ連盟　検索

序盤について

1. オセロの基本

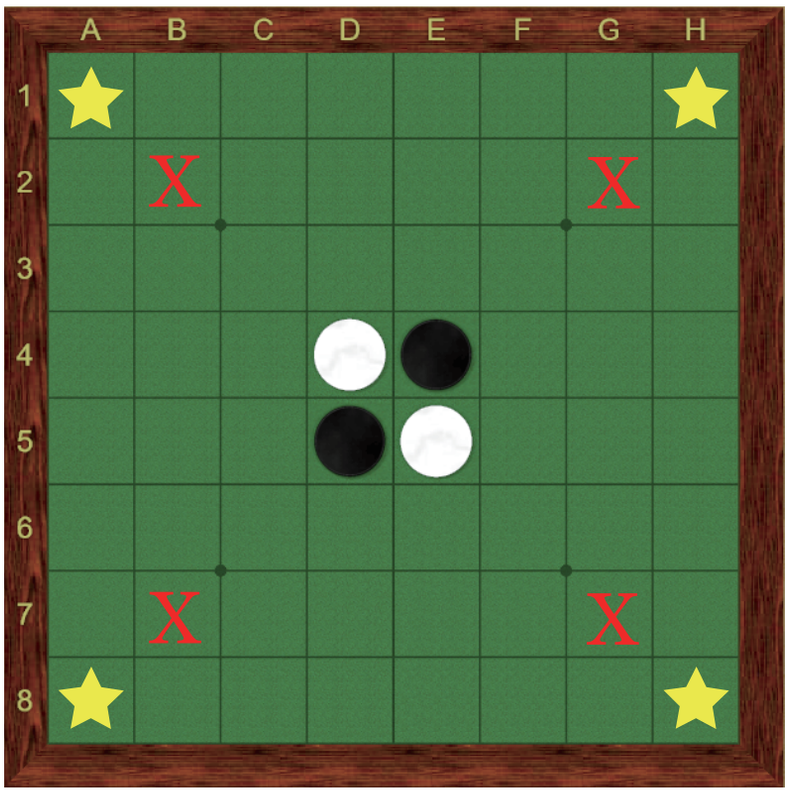

角のひとつ手前の場所を「X」、
角の4箇所を「★: 星」と呼びます。

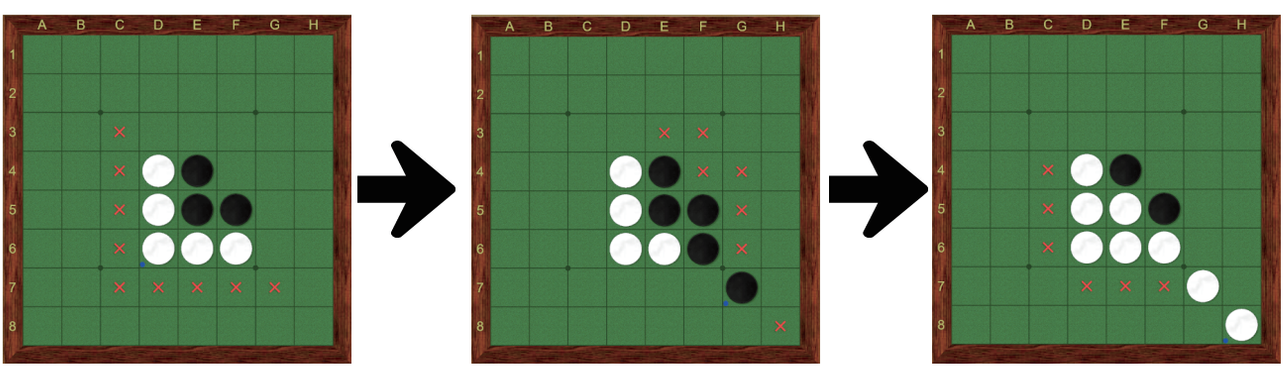

「X」に打つと、「★: 星」を取られてしまいます。
一度「★: 星」を取られてしまうと、
取り返すことができません。
Xには打たないようにしよう！

Point

★	良い
X	悪い

名古屋大学オセロサークルNEO

2-1. 四大定石

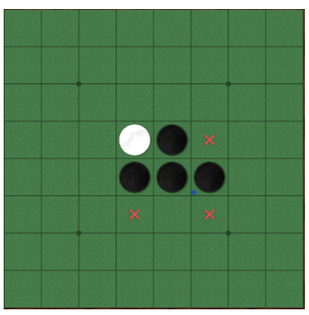

オセロには、代表的な４つの定石があります。
定石を覚える事で、試合を有利に進めることが出来ます。

➔ 鼠、牛、虎、兎

鼠定石

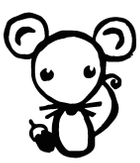

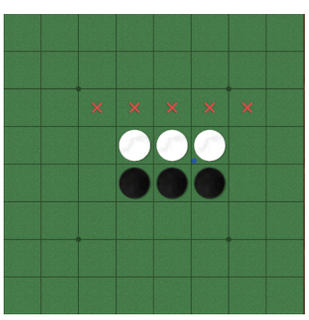

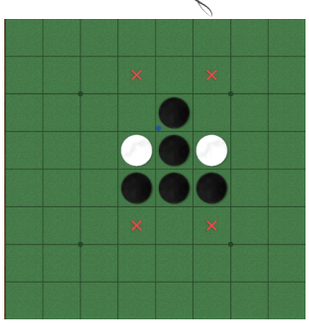

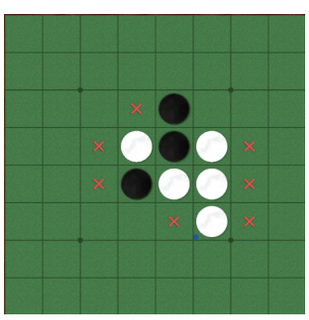

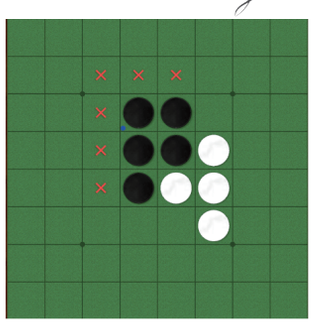

四大定石の一つですが、
白で鼠定石を打つことは
あまりオススメしません。

牛定石

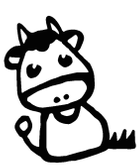

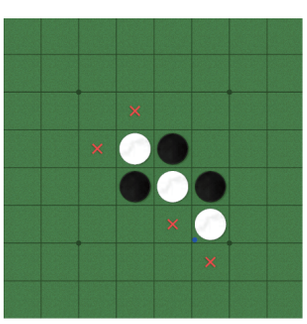
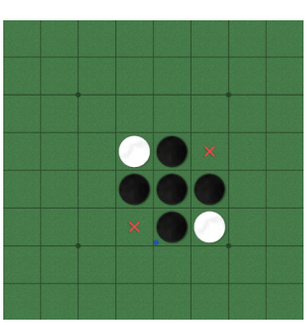
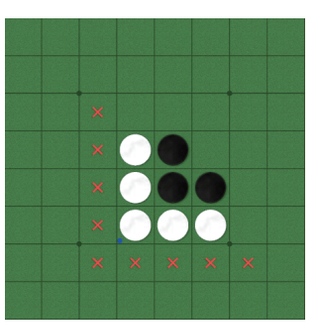
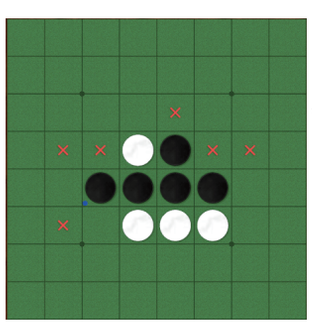

Point
- 定石を覚えることで有利になります。
- 鼠定石はオススメしません。

2-2. 四大定石

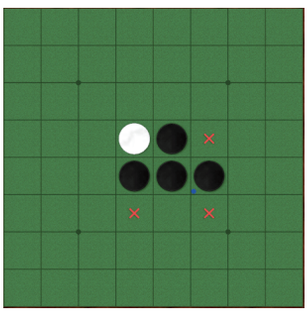

→ 鼠、牛、虎、兎

虎定石

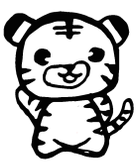

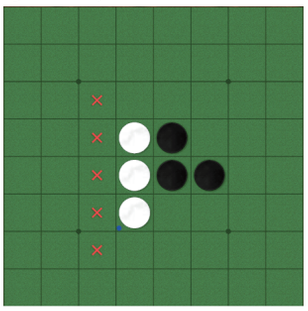

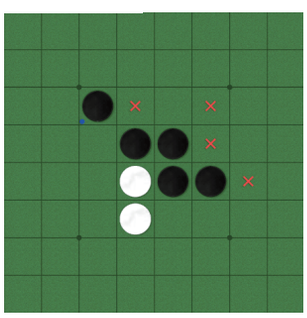

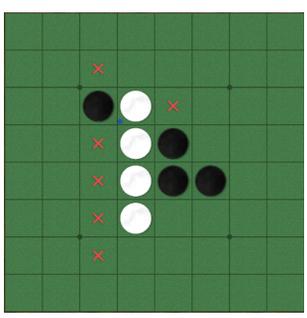

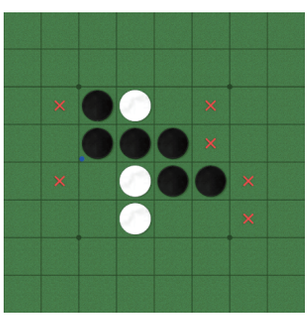

兎定石

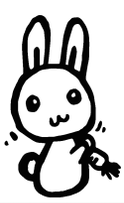

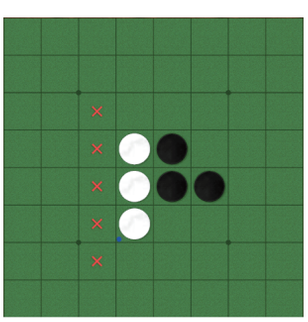

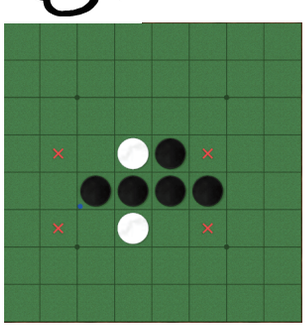

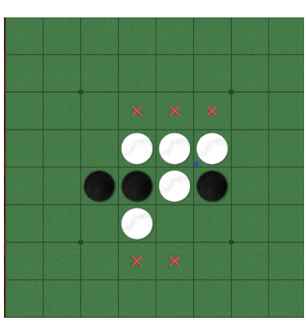

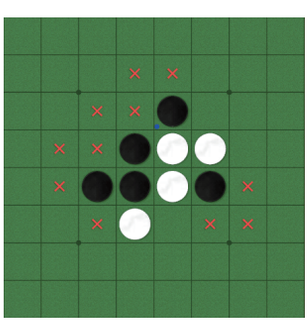

Point

- 定石を覚えることで有利になります。

名古屋大学オセロサークルNEO

中盤について

3-1. 有利な盤面とは？

序盤の考え方について、学びました。
では、中盤はどのように考えて打てばよいでしょうか。

まずは有利な盤面（ばんめん）を目指すことが大切です。

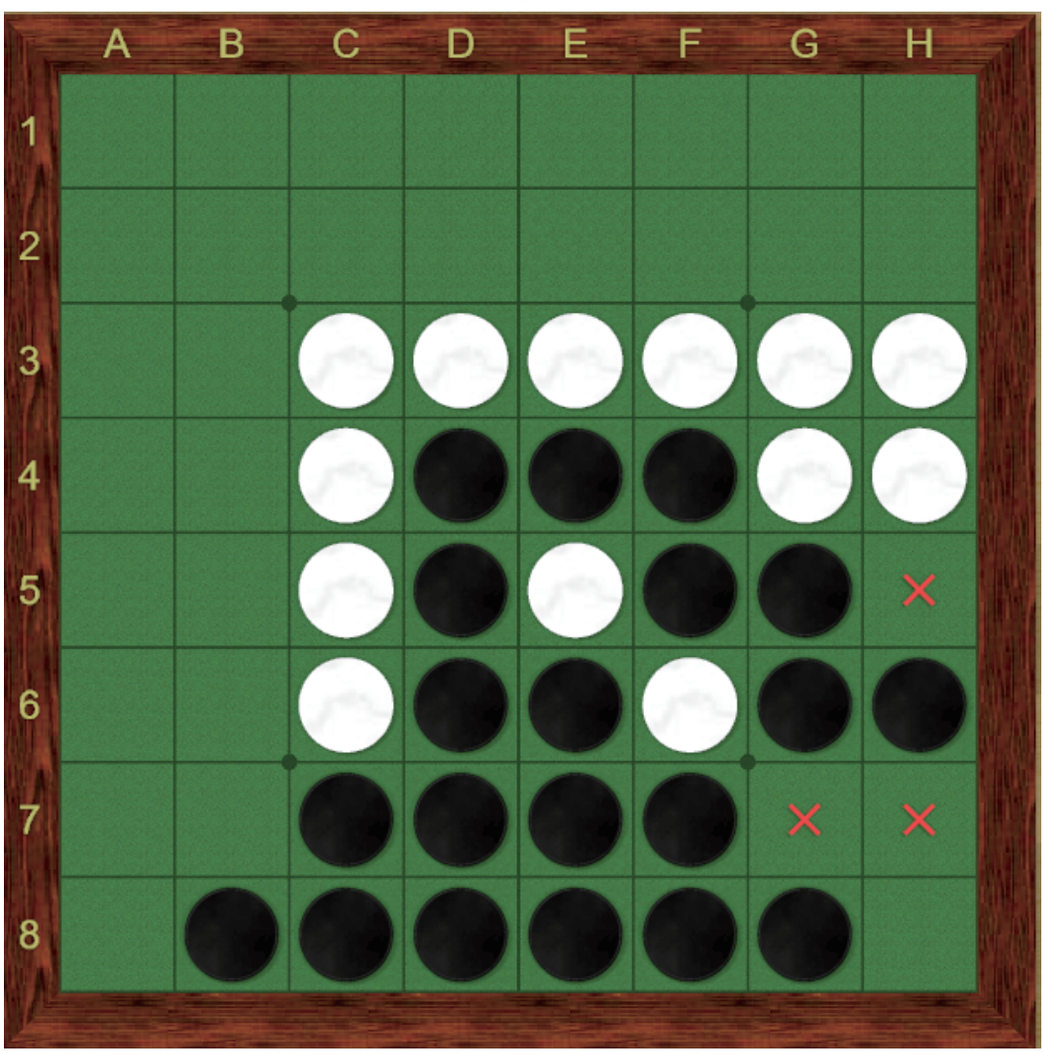

Question

次は白番です。
どちらが有利でしょうか？

名古屋大学オセロサークルNEO

3-2. 答え合わせ

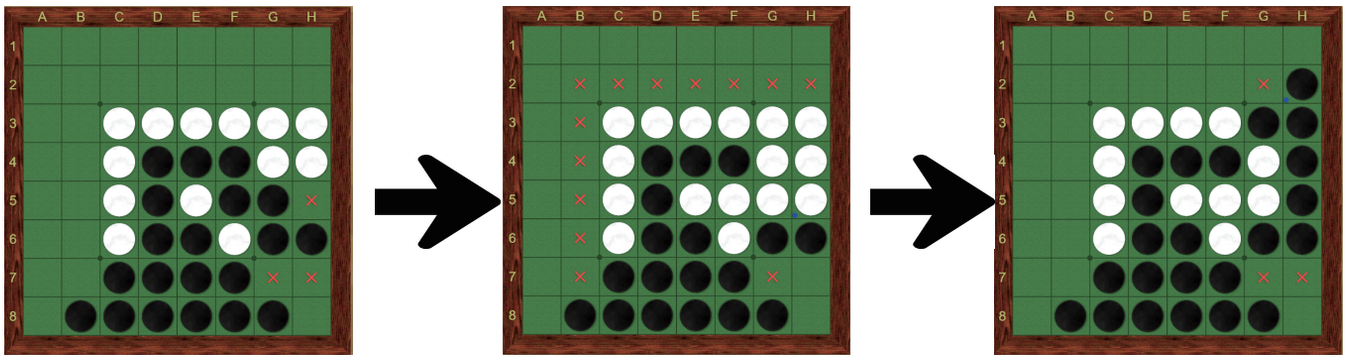

正確　白はXに打たされてしまうので、
黒が有利になります。

打てる場所が少ないと、

打ちたくない場所に打たされてしまいます。

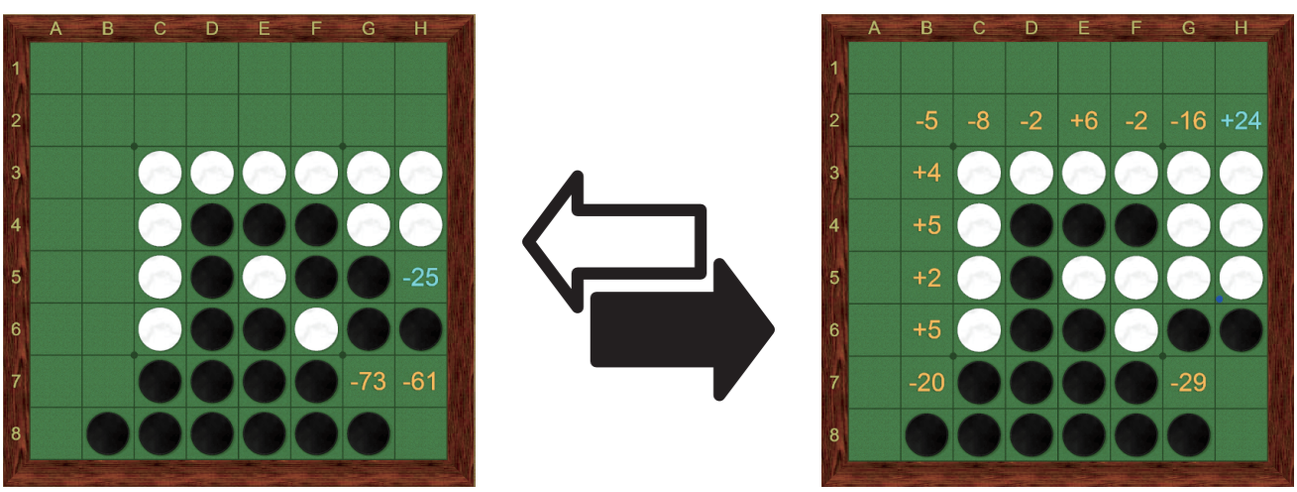

パソコンで計算すると、黒と白の差がはっきり分かります。

Point
- 打てる場所が多いほうが有利
- 囲まれた方が有利

名古屋大学オセロサークルNEO

4-1. 打つ場所を決めよう

有利な盤面について学びました。
では、どの様にして有利な盤面にすれば良いでしょうか？

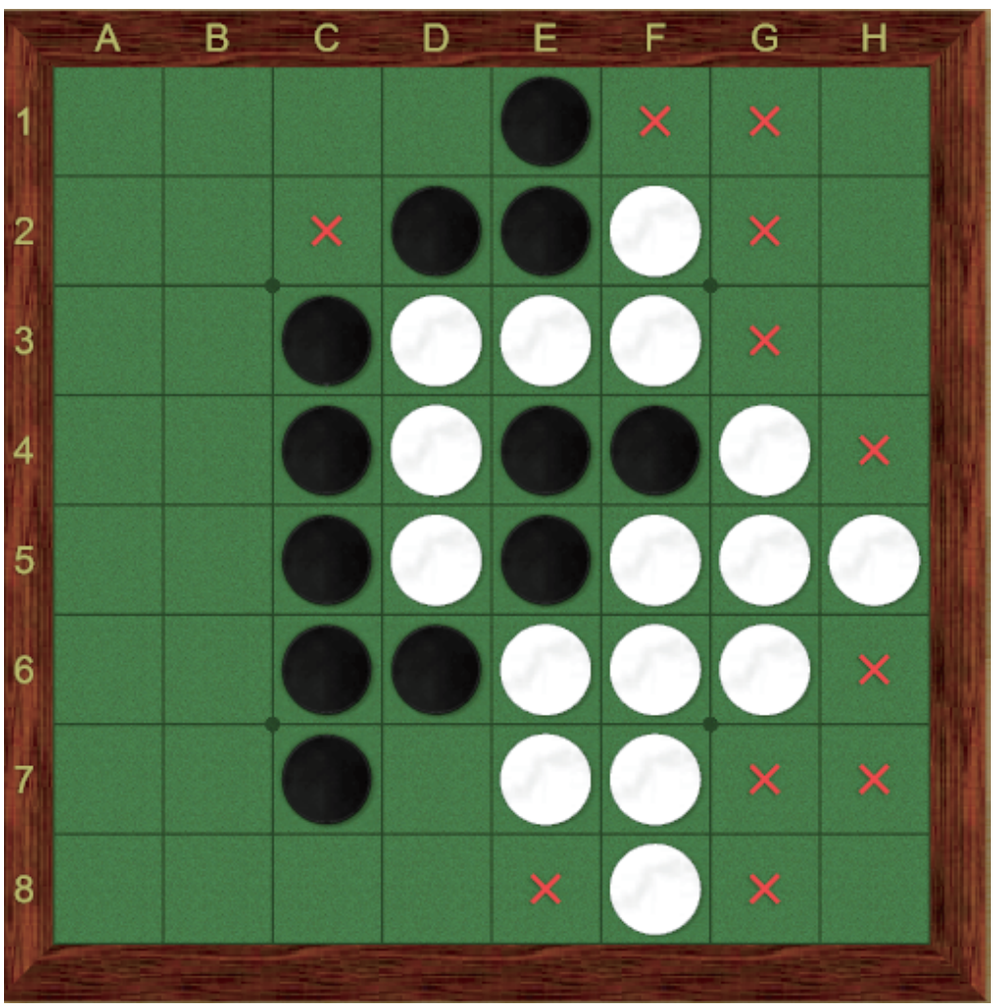

囲まれた場所に打つ事で有利になります。

Question
次は黒番です。
どこに打てば良いでしょうか？

名古屋大学オセロサークルNEO

4-2. 打つ場所を決めよう

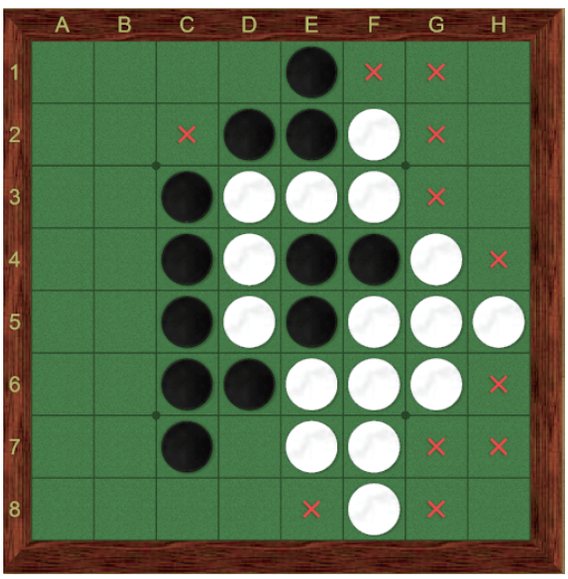

→

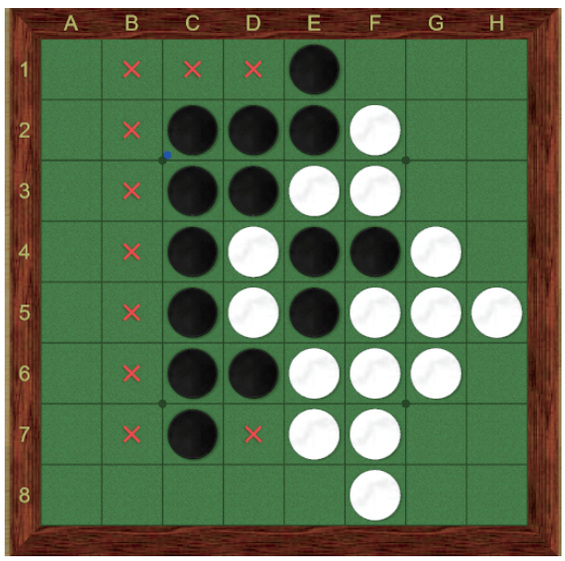

周りを囲まれた石を返すことで、
相手の打てる場所を増やすことなく、
内側に入ることができます。

返した石の周りの空いたマスを数えることで

打つ場所を決めることができます。

Point
- 囲まれた石を探して打とう

名古屋大学オセロサークルNEO

終盤について

5-1.

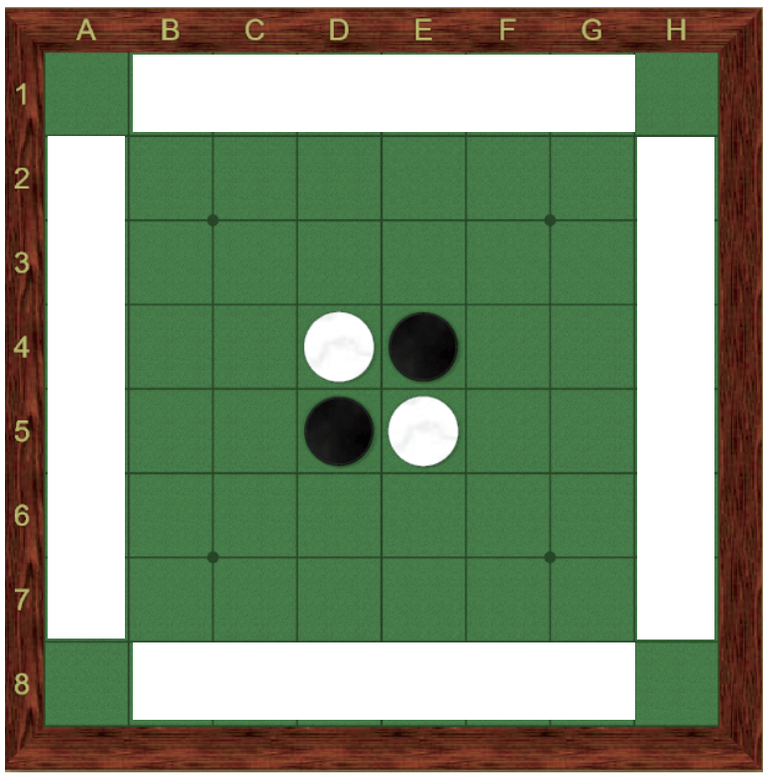

辺について考えよう

四角の部分を辺と呼びます。

辺には、大きく分けて３つの形があります。

上から、山、ブロック、ウイング と呼ばれています。

山

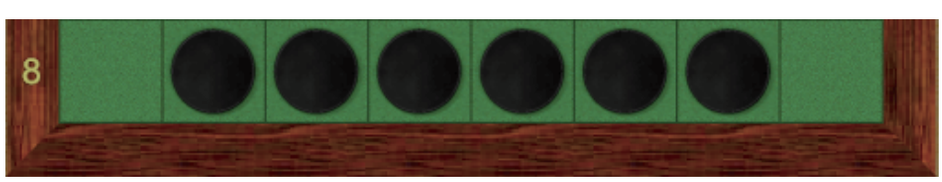

良い形

ブロック

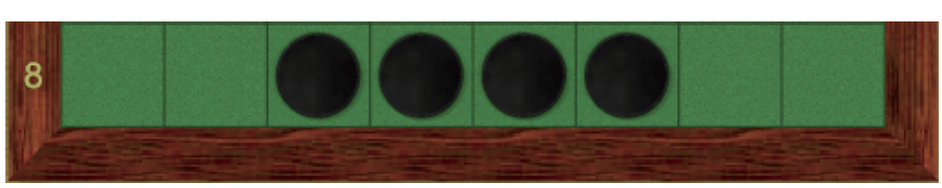

ウイング

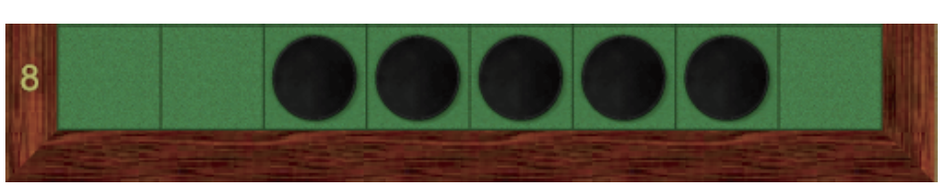

悪い形

Point
- ウイングは危険

名古屋大学オセロサークルNEO

5-2. ウイングは危険

ウイングがなぜ悪い形なのでしょうか？

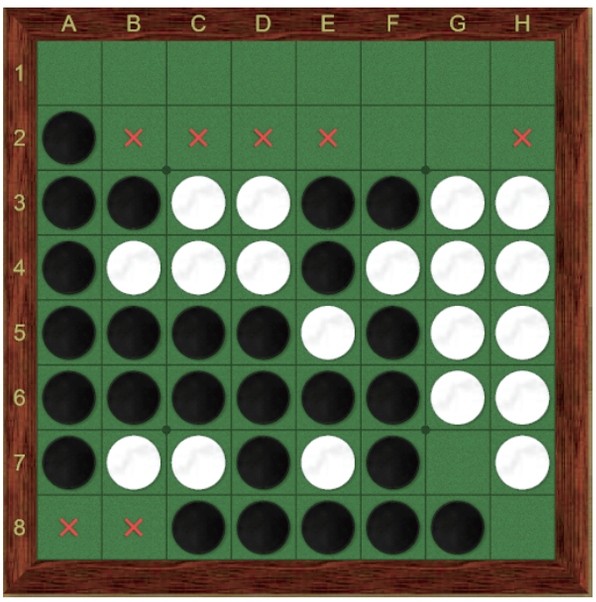

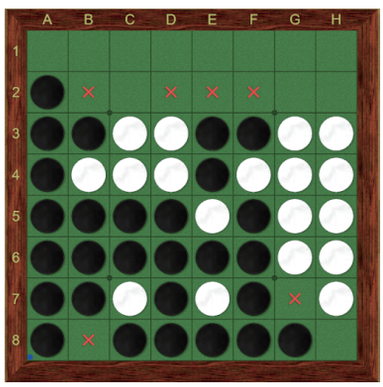

実際の例を見てみましょう。

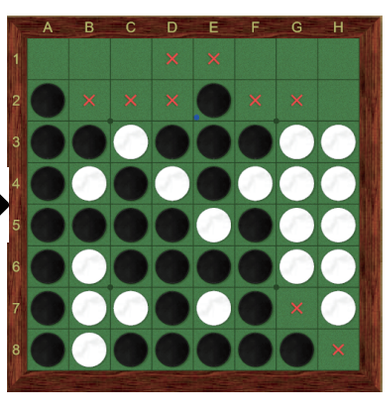

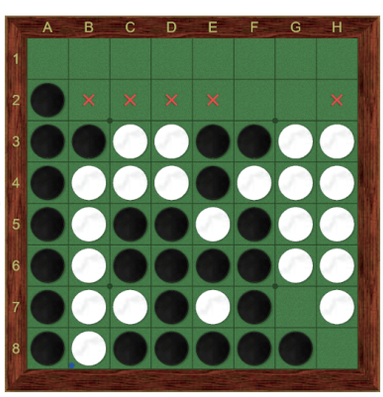

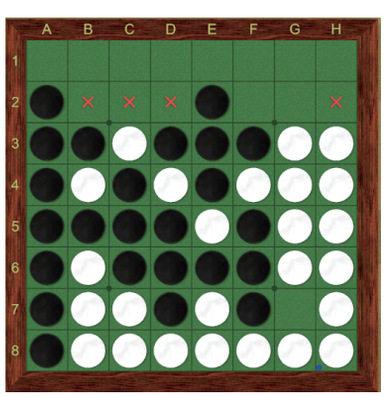

次は、黒番です。下の辺がウイングで、
左下の星が取れるという盤面です。

黒が星を取ると、ウイングを攻められ、
下の辺が全部取られてしまいました。

Point
- ウイングは悪い形

名古屋大学オセロサークルNEO

6-1.

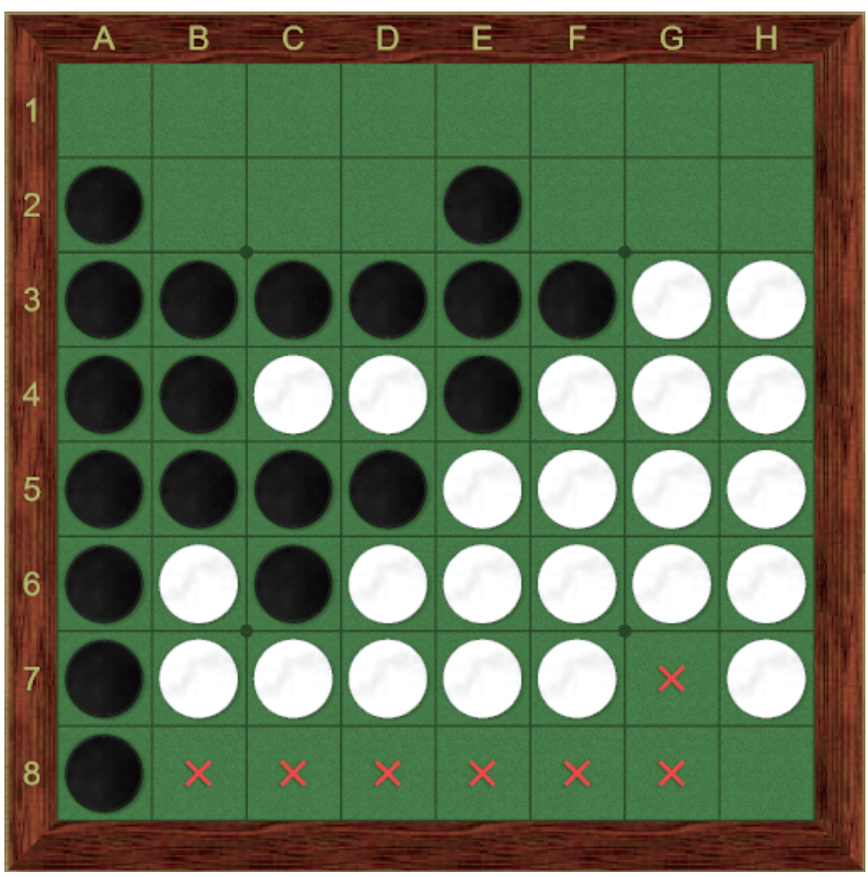

星を取った時は

星が取れても、上手く打ち進めないと
負けてしまう可能性があります。

星を取った時は、
どの様に攻めればよいでしょうか。

Question
次は黒番です。どの様に、
打ち進めれば良いでしょうか？

名古屋大学オセロサークルNEO

6-2. やすり攻め

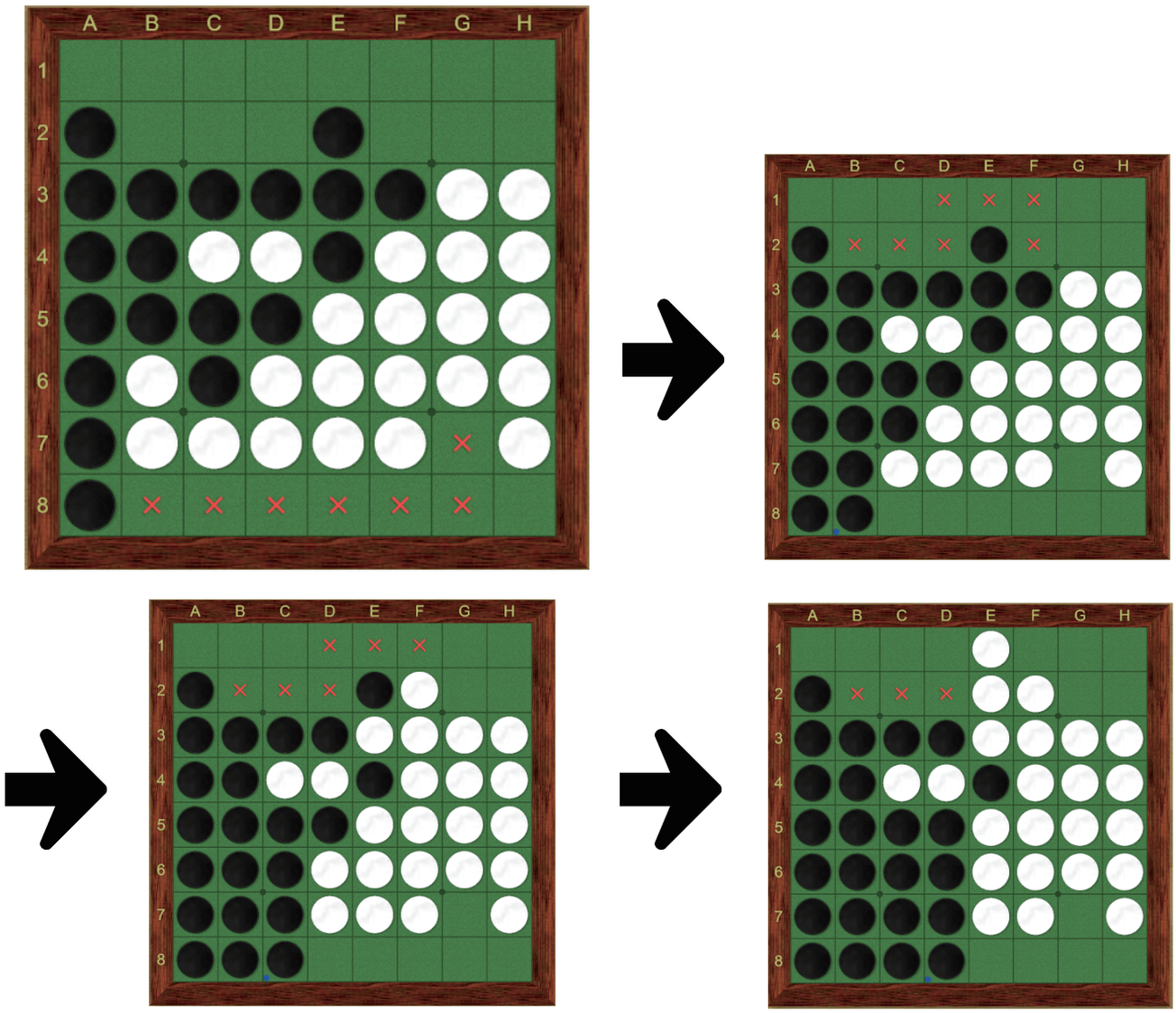

星を取った時は、星の隣から順番に打つことで、

取り返せない石を増やすことができます。

これを「 やすり攻め 」と言います。

Point

- 星を取ったら隣から順番に打とう

名古屋大学オセロサークルNEO

7-1. X打ちを上手く使おう

問題 1

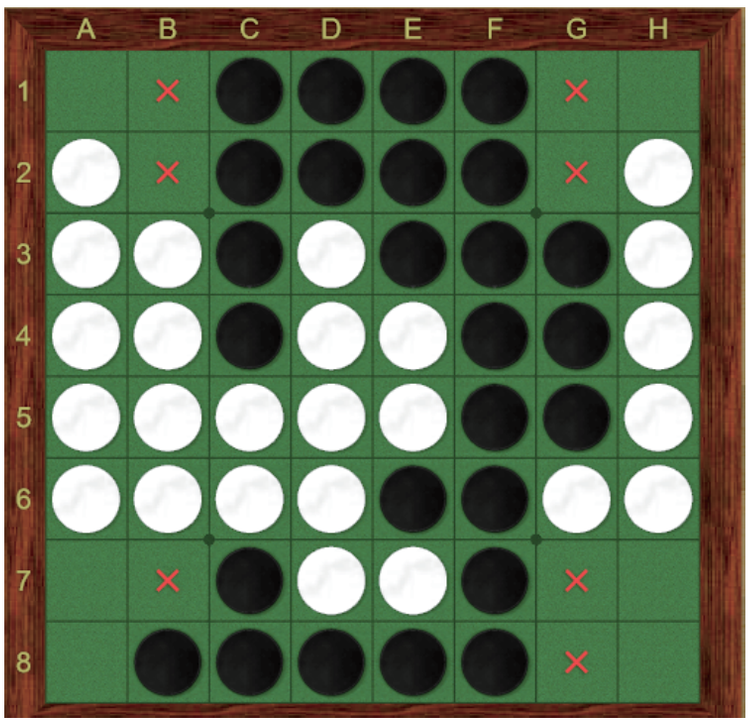

Question

次は白番です。
どこに打てば良いでしょうか？

問題 2

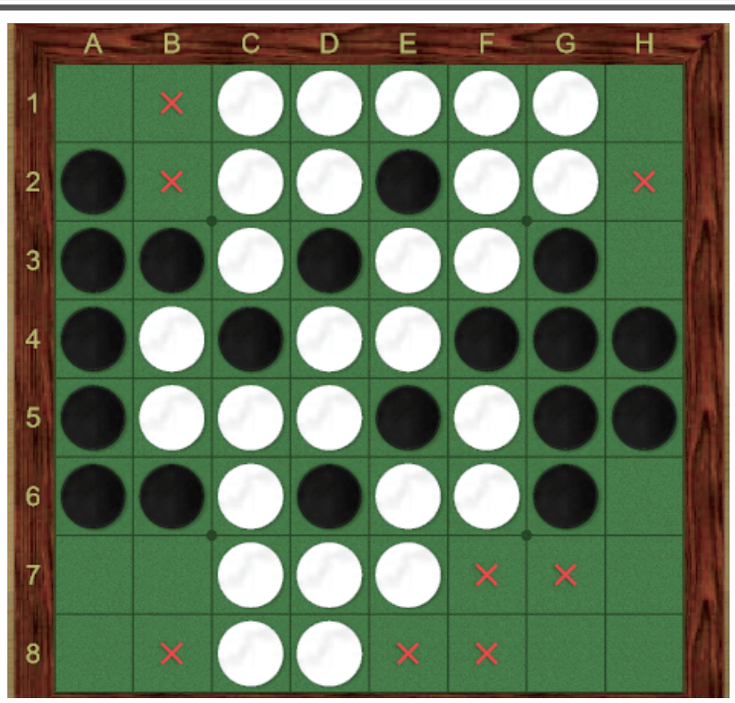

Question

次は黒番です。
どこに打てば良いでしょうか？

7-2. X打ちを上手く使おう

問題 1　回答

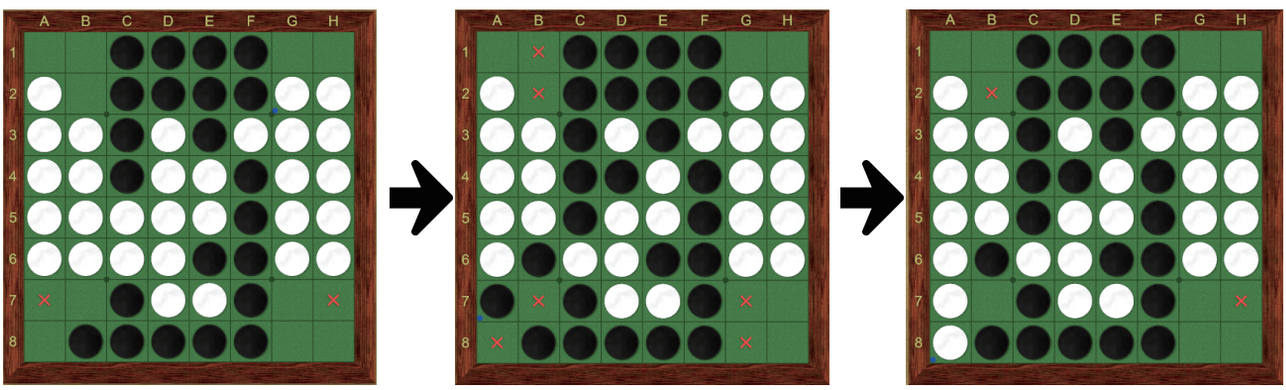

問題 2　回答

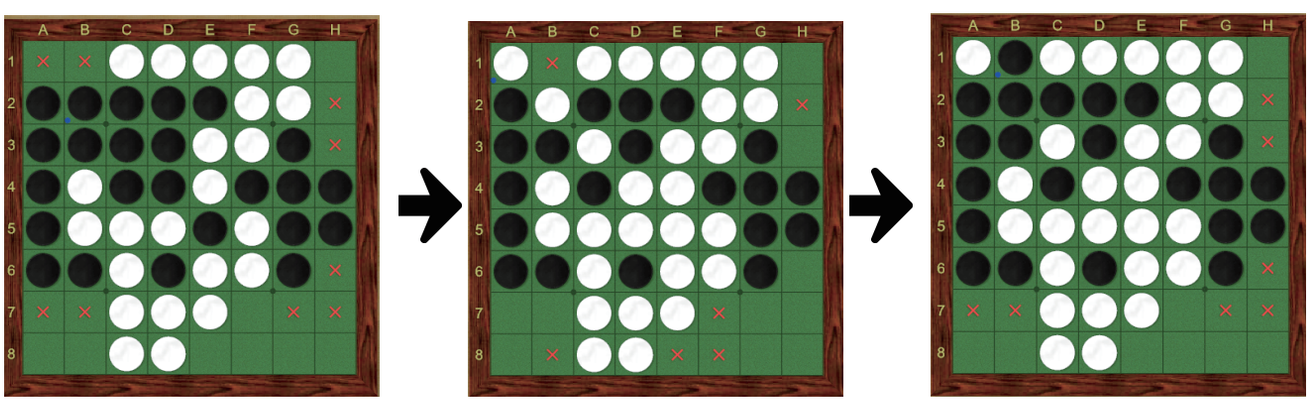

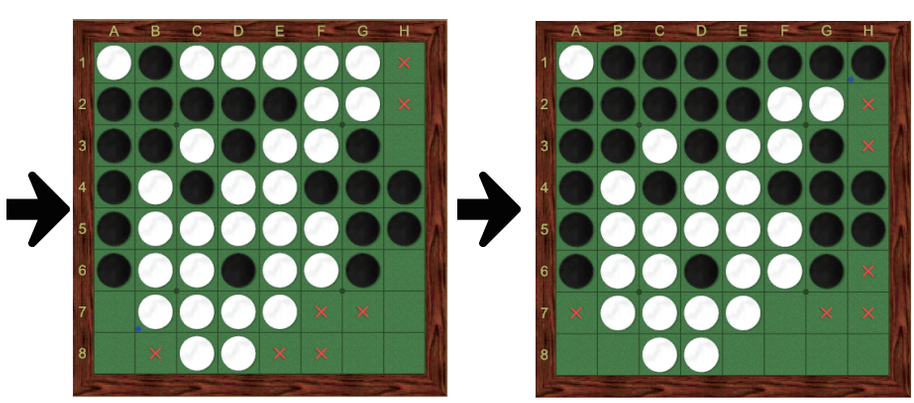

Point
- 星を取られないＸを打とう
- ウイングを攻めよう

名古屋大学オセロサークルNEO